Rechenrätsel mit Symbolen

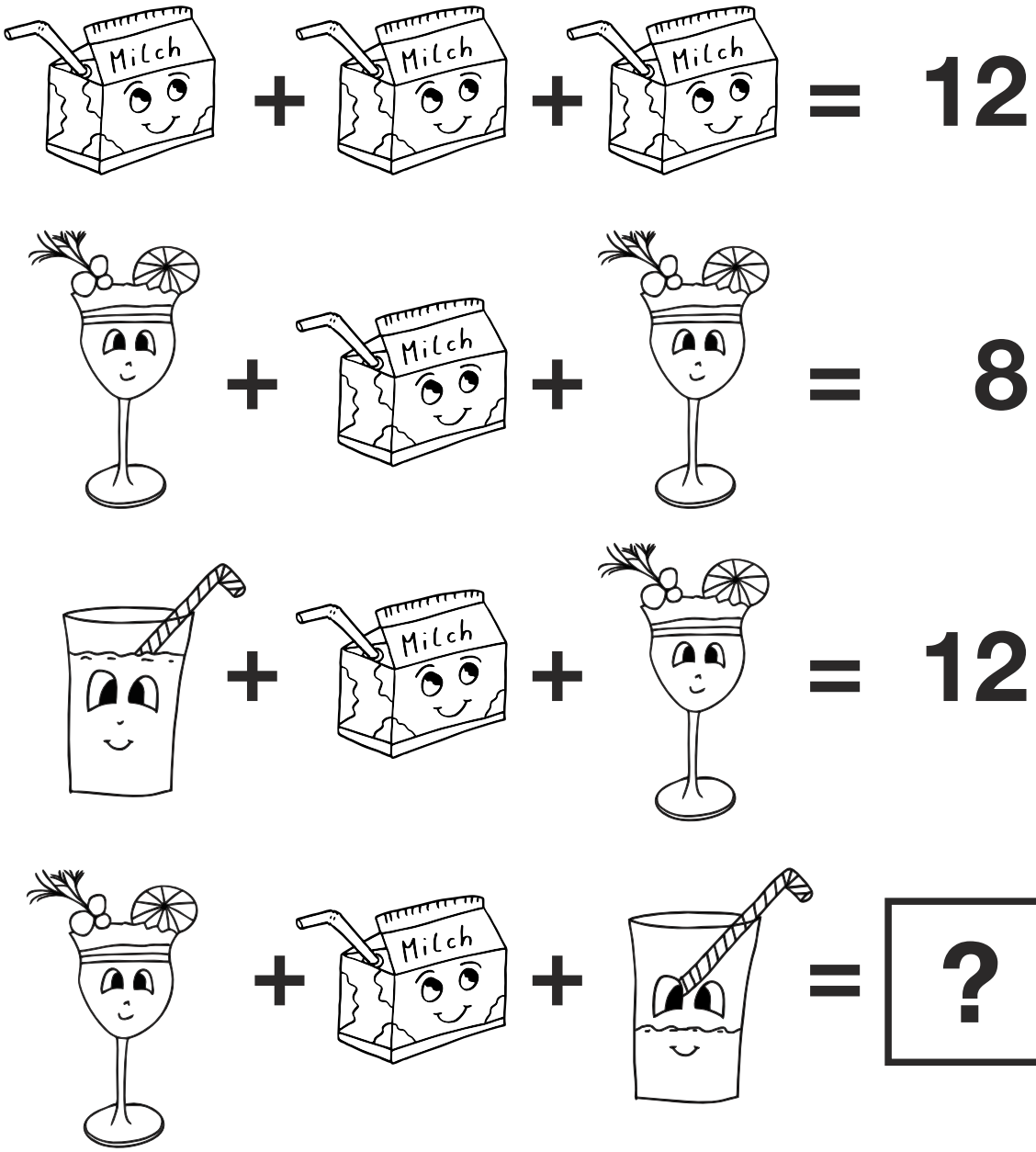

Welche Zahl steht für welches Symbol?
Achte bei der Lösungsfindung auf die Darstellung der Bilder.

Lösung auf Seite 2

www.Raetseldino.de

Rechenrätsel mit Symbolen

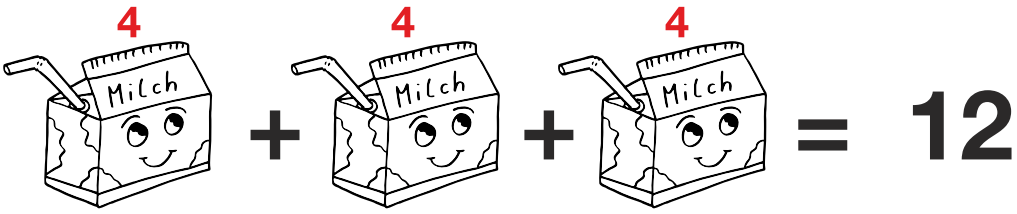

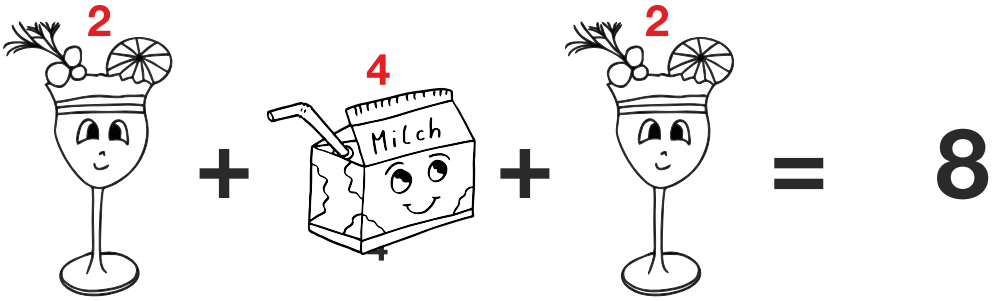

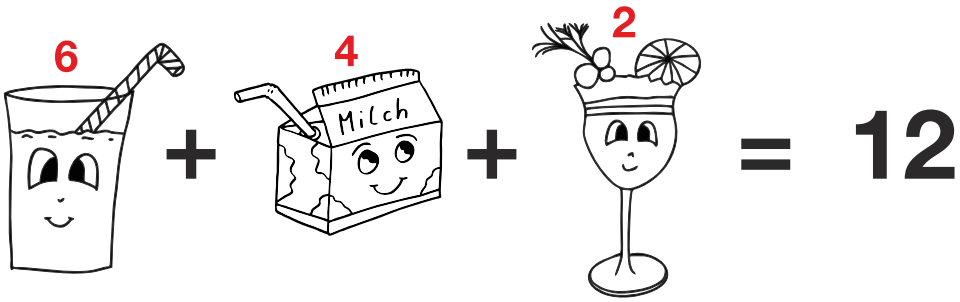

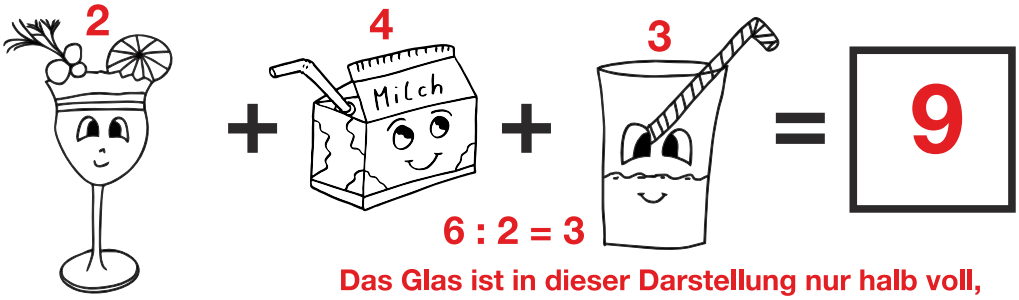

Welche Zahl steht für welches Symbol?
Achte bei der Lösungsfindung auf die Darstellung der Bilder.

6 : 2 = 3

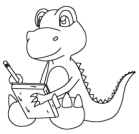

Das Glas ist in dieser Darstellung nur halb voll,
daher muss die Zahl 6 durch 2 geteilt werden.

Lösung

www.Raetseldino.de